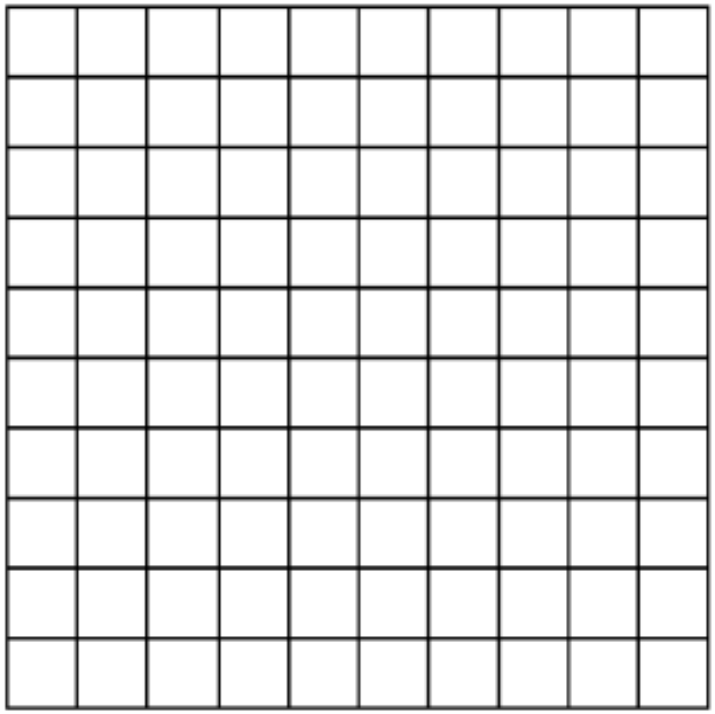

Exercice :

Colorie pour obtenir

- en rouge la fraction $\frac{9}{100}$
- en vert la fraction $\frac{1}{2}$
- en bleu la fraction $\frac{1}{4}$

Exercice :

Ecris les fractions en chiffres puis en lettres, comme l'exemple :

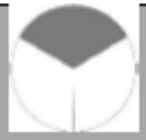	$\frac{1}{3}$	un tiers
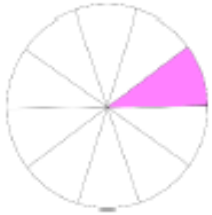		
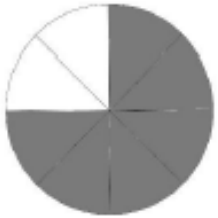		
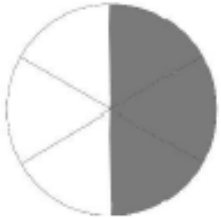		
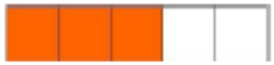		

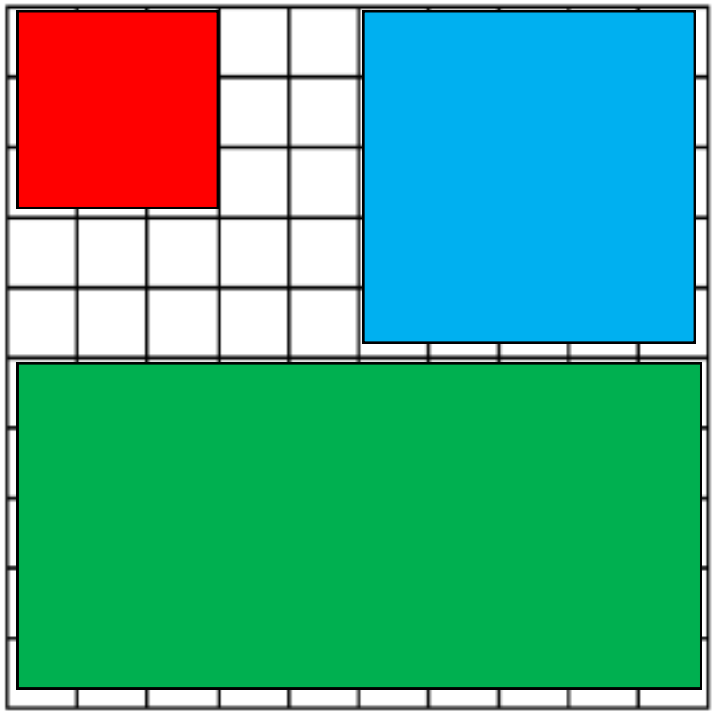

Exercice :

Colorie pour obtenir

- en rouge la fraction $\frac{9}{100}$
- en vert la fraction $\frac{1}{2}$
- en bleu la fraction $\frac{1}{4}$

Il y a plusieurs solutions.

Vérifiez que vous avez le même nombre de cases coloriées.

Exercice :

Ecris les fractions en chiffres puis en lettres, comme l'exemple :

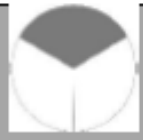	$\frac{1}{3}$	un tiers
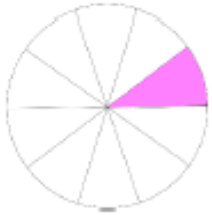	1/10	Un dixième
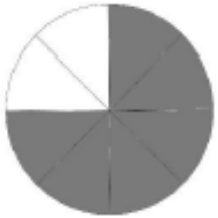	6/8 ou 3/4	Six huitièmes Trois quarts
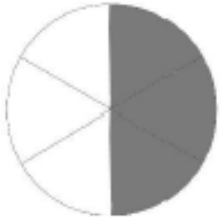	3/6 ou 1/2	Trois sixièmes Un demi
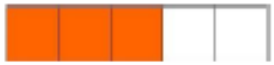	3/5	Trois cinquièmes